5 6～10的认识和加减法

解决问题

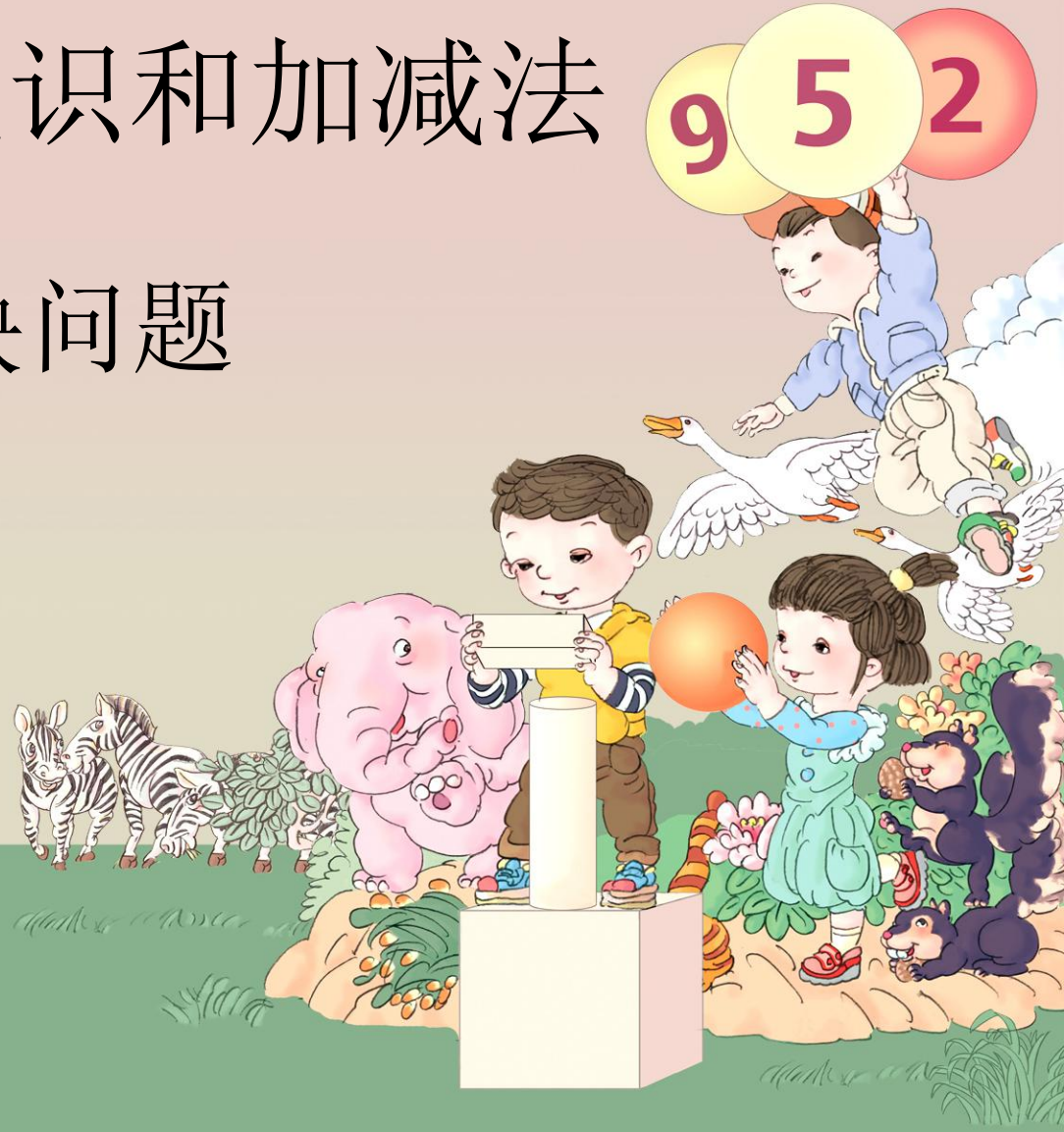

人民教育电子音像出版社
PEOPLE'S EDUCATION ELECTRONIC & AUDIOVISUAL PRESS

看图说图意，列式计算

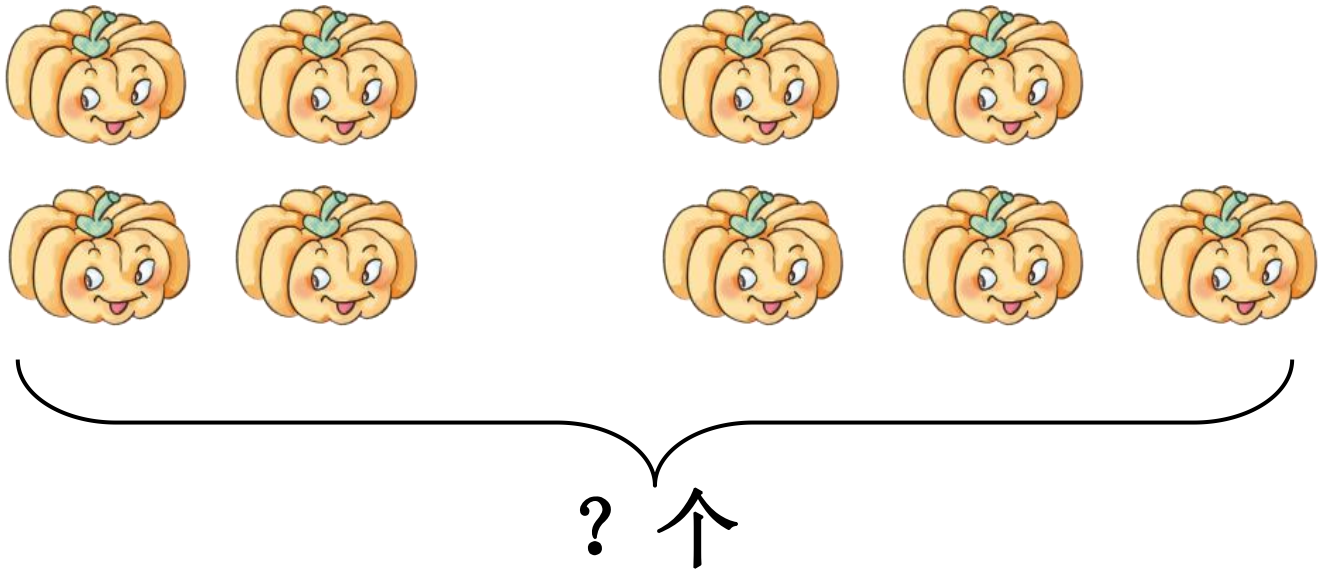

$\boxed{4} \oplus \boxed{5} = \boxed{9}$（个）

看图说图意，列式计算

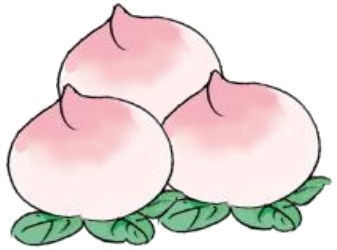

？个

9个

9 − 3 = 3（个）

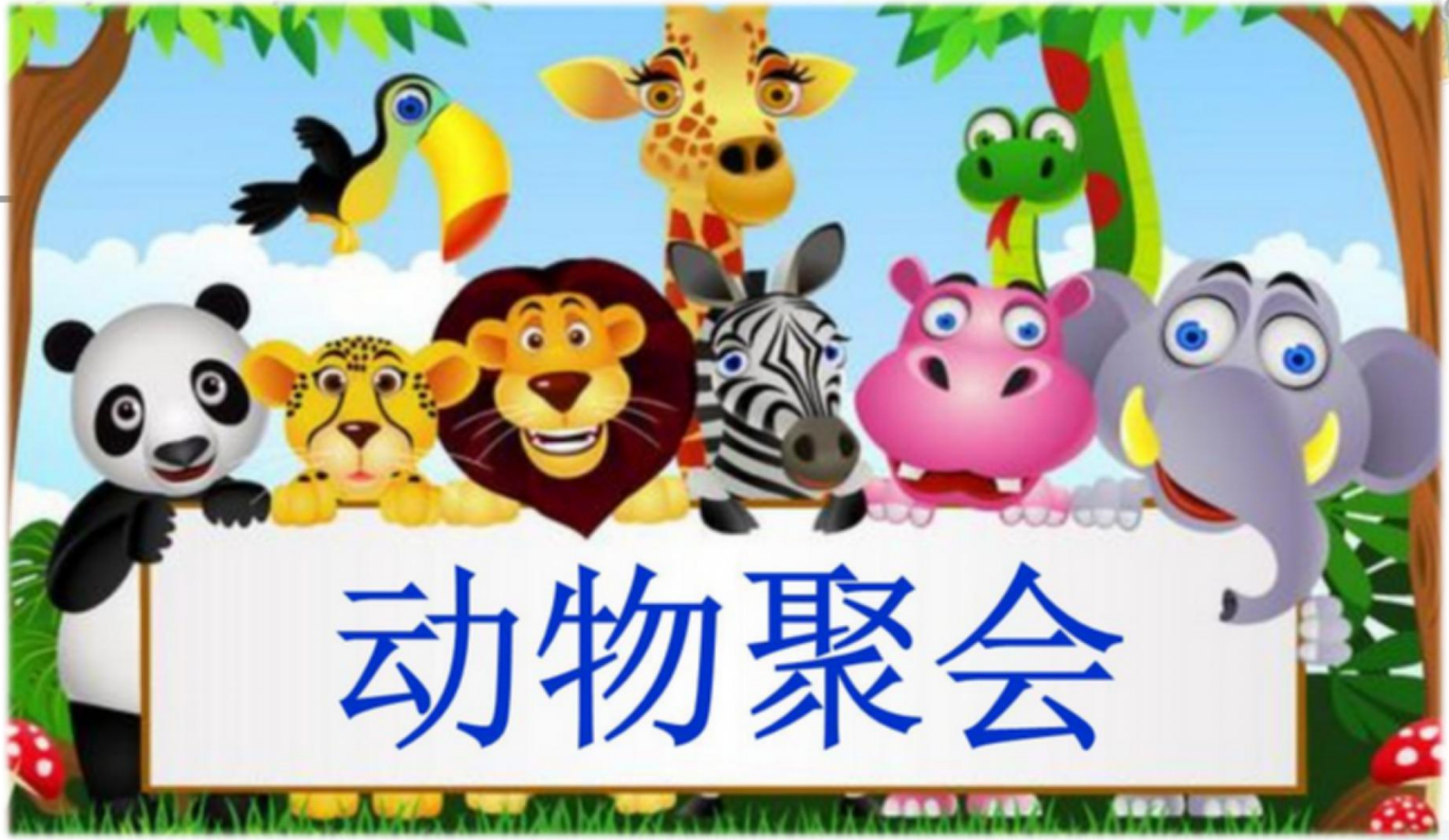

小动物们一起在森林里玩耍。

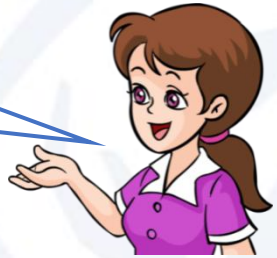

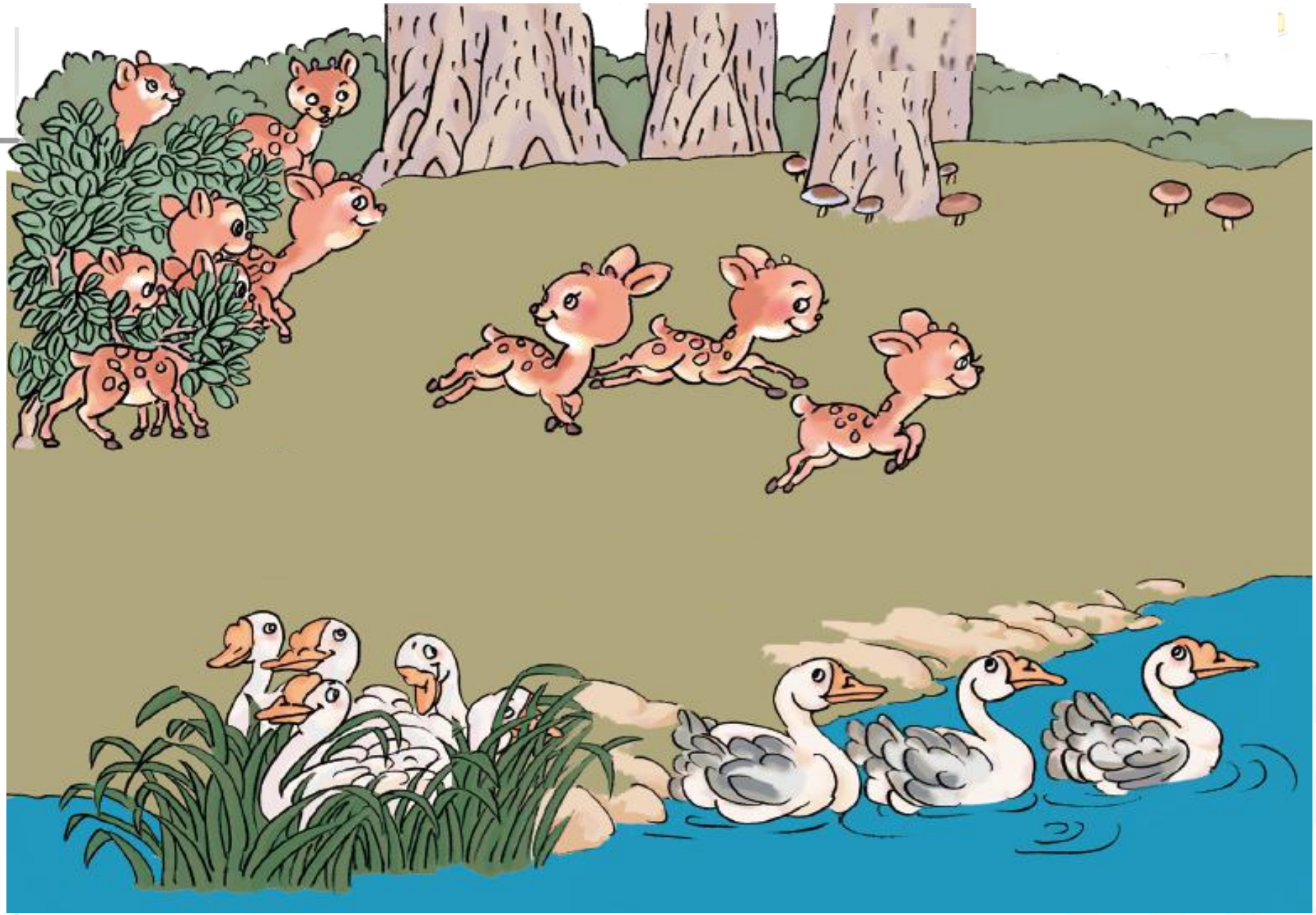

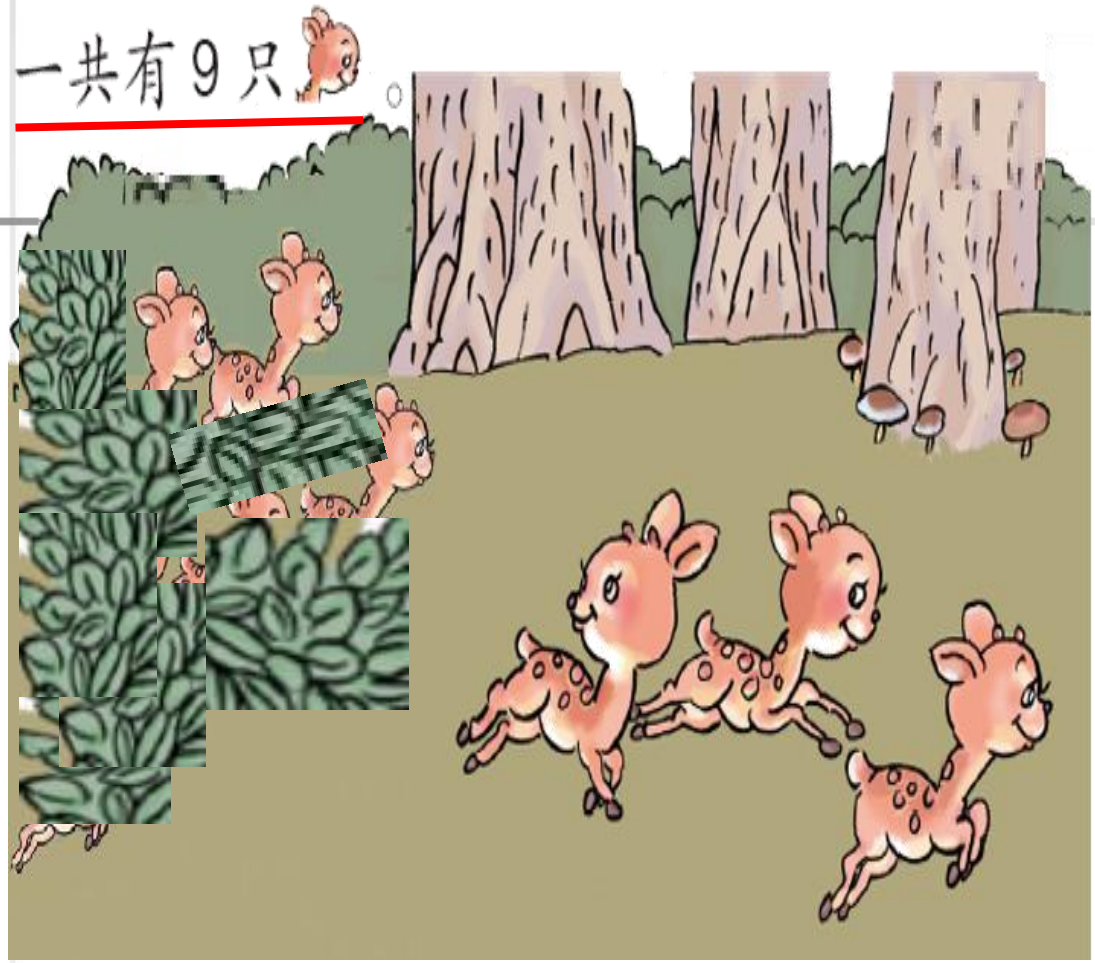

一共有 9 只，跑走 3 只，

还剩几只？

9 ㊀ 3 ＝ 6（只）

还剩 6 只。

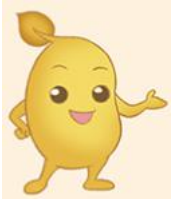

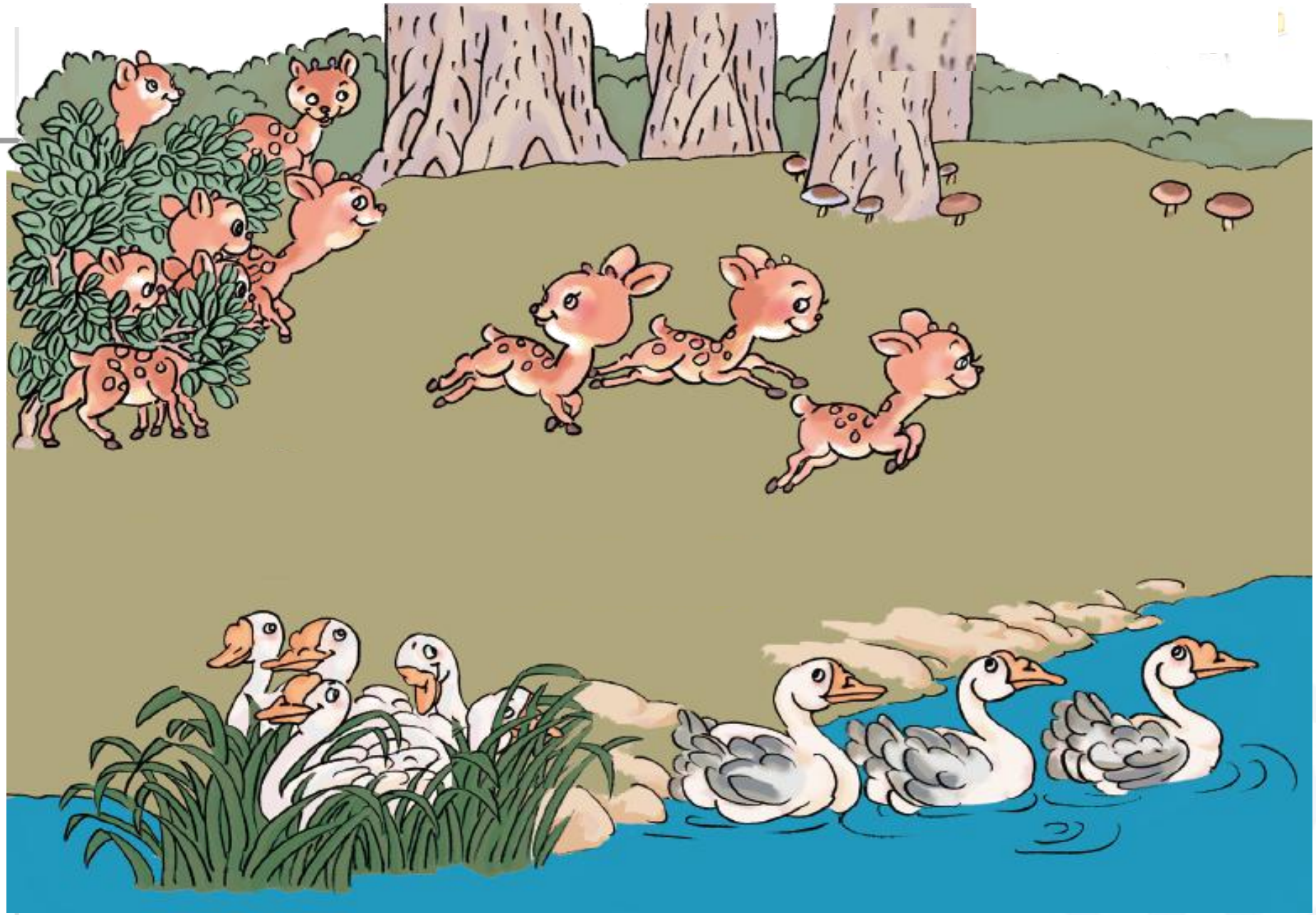

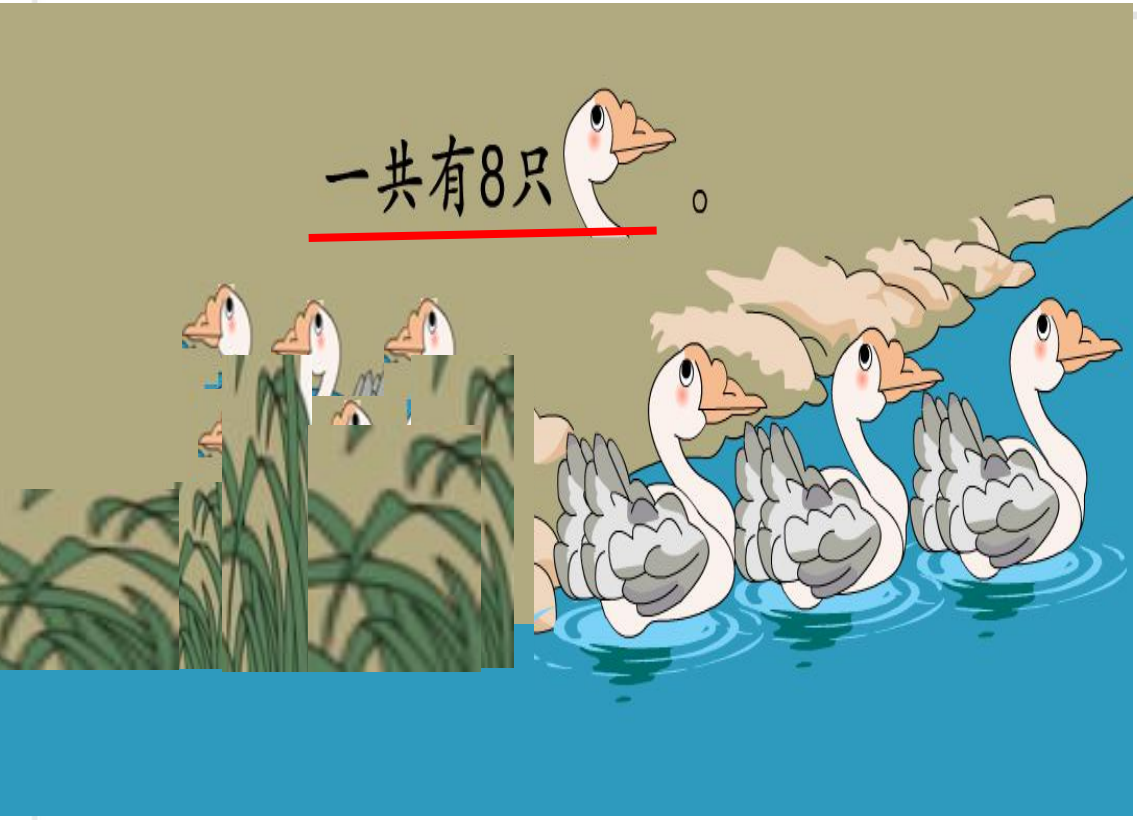

求还剩几只，怎样计算？

一共有 8 只，

游走了 3 只，

还剩几只？

8 ㊀ 3 ＝ 5（只）

还剩 5 只。

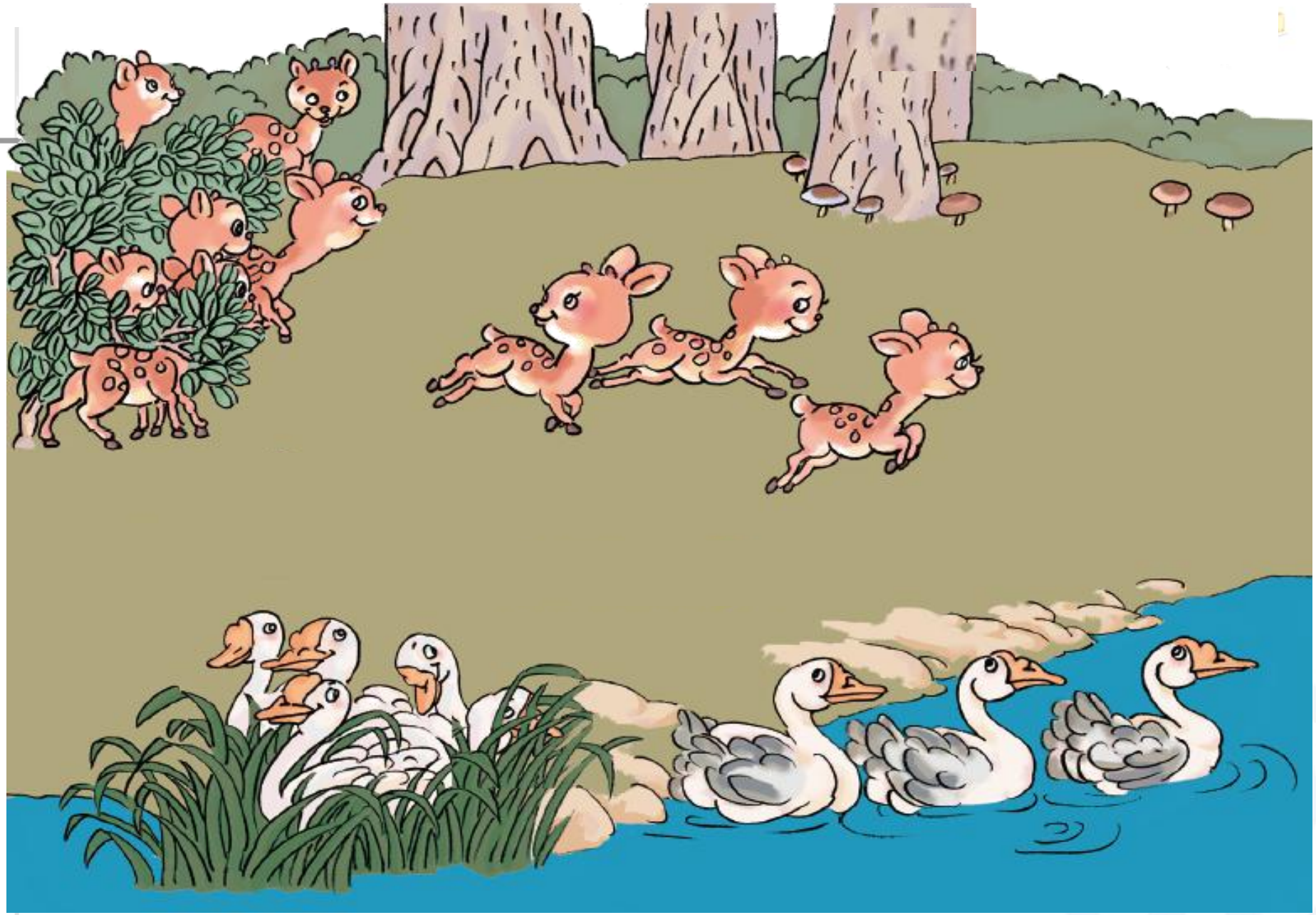

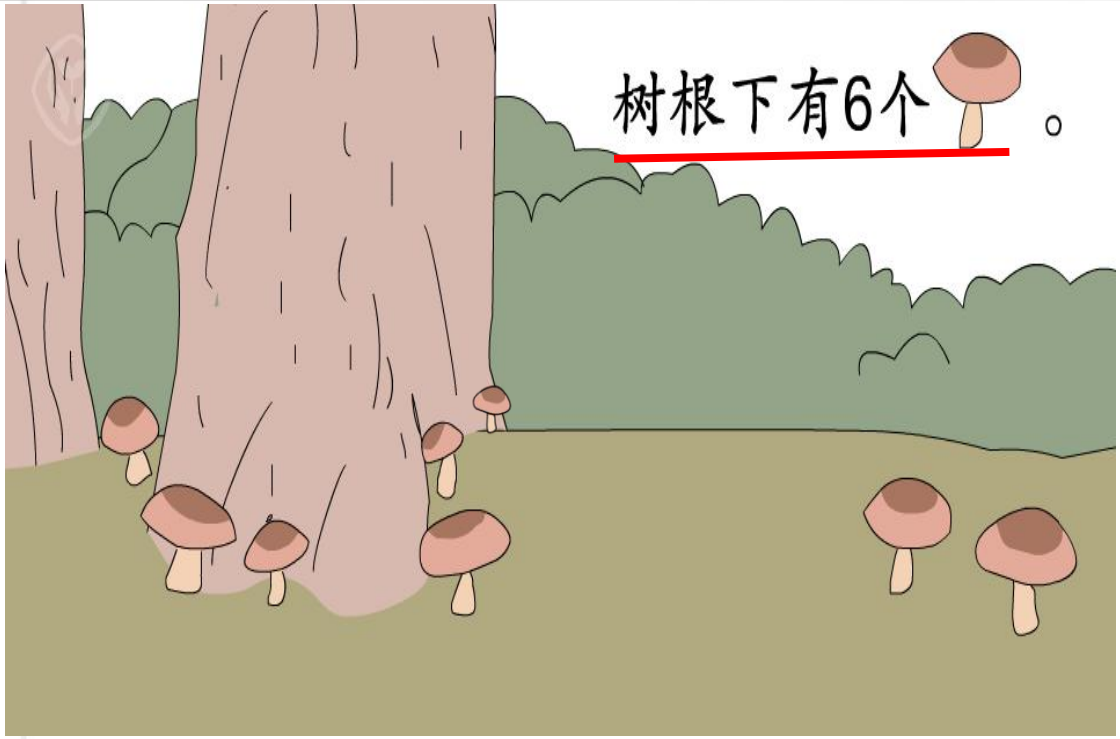

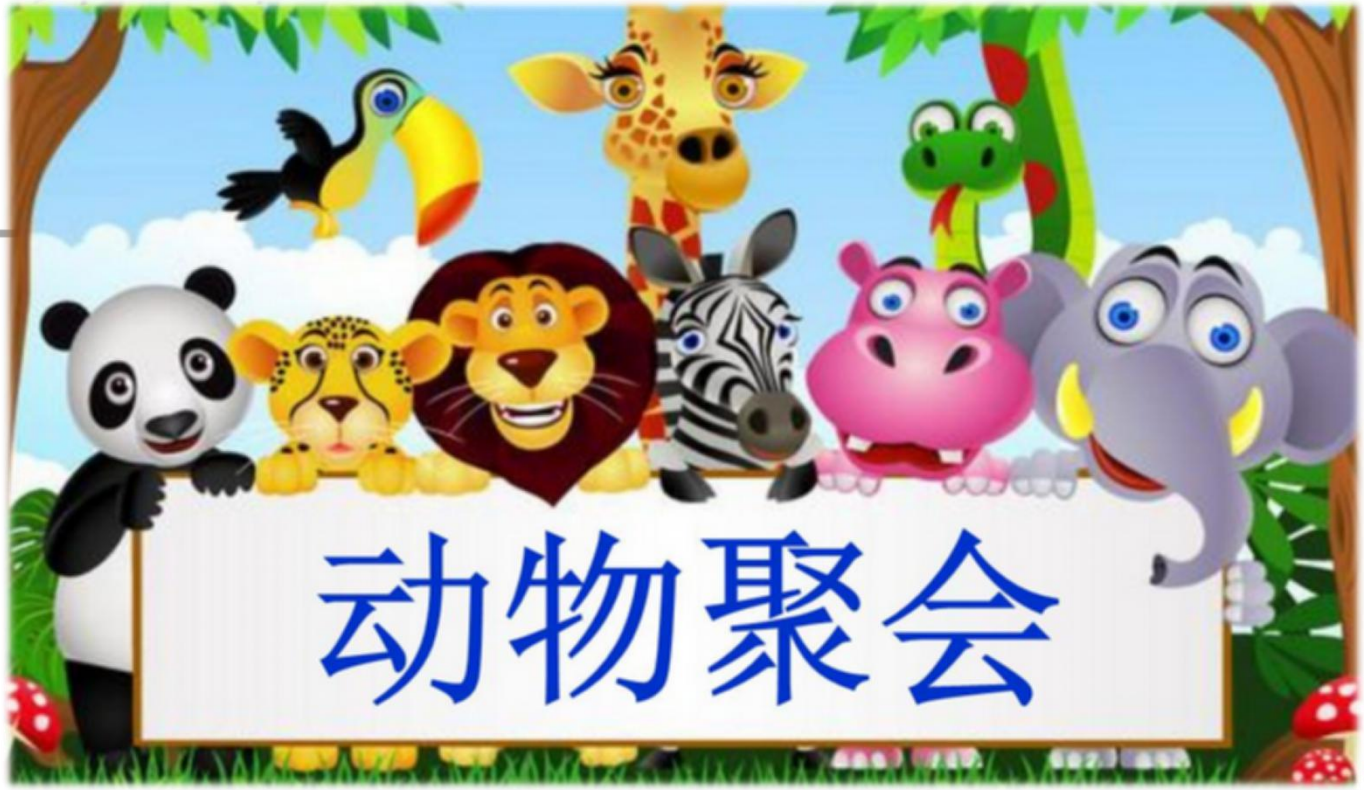

树根下有 6

草地上有 2 个，

一共有几个 ？

6 ＋ 2 ＝ 8（个）

一共有 8 个。

为什么用加法计算？

快来闯关吧！

第一关：看图列式

6 个

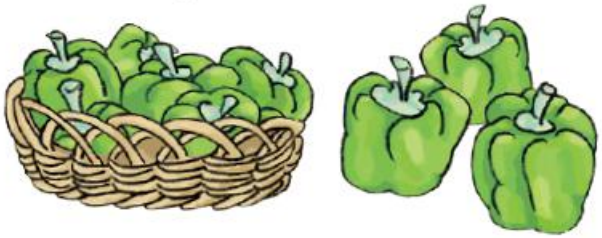

一共有几个？

6 ＋ 3 ＝ 9（个）

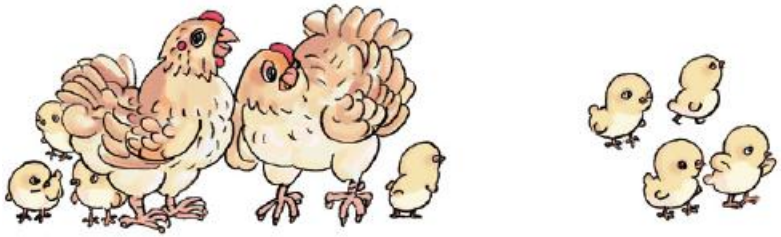

一共有 8 只。

还剩几只？

8 － 4 ＝ 4（只）

看图你知道了什么？需要解决的问题是什么？

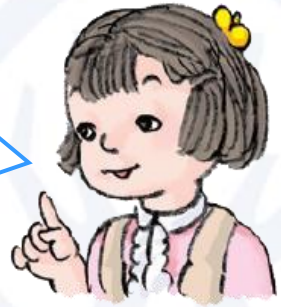

第二关：从图中你能提出数学问题并解答吗？

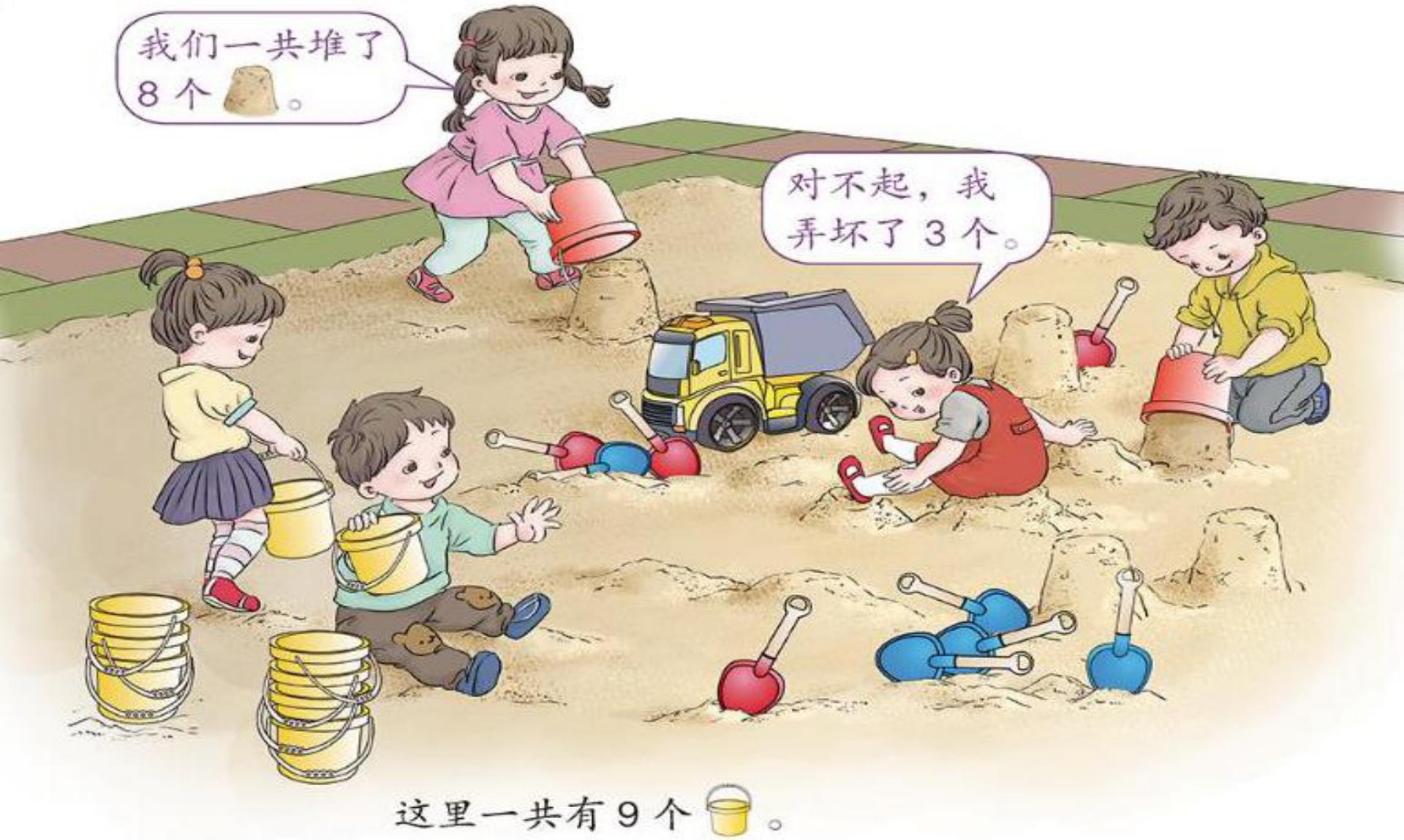

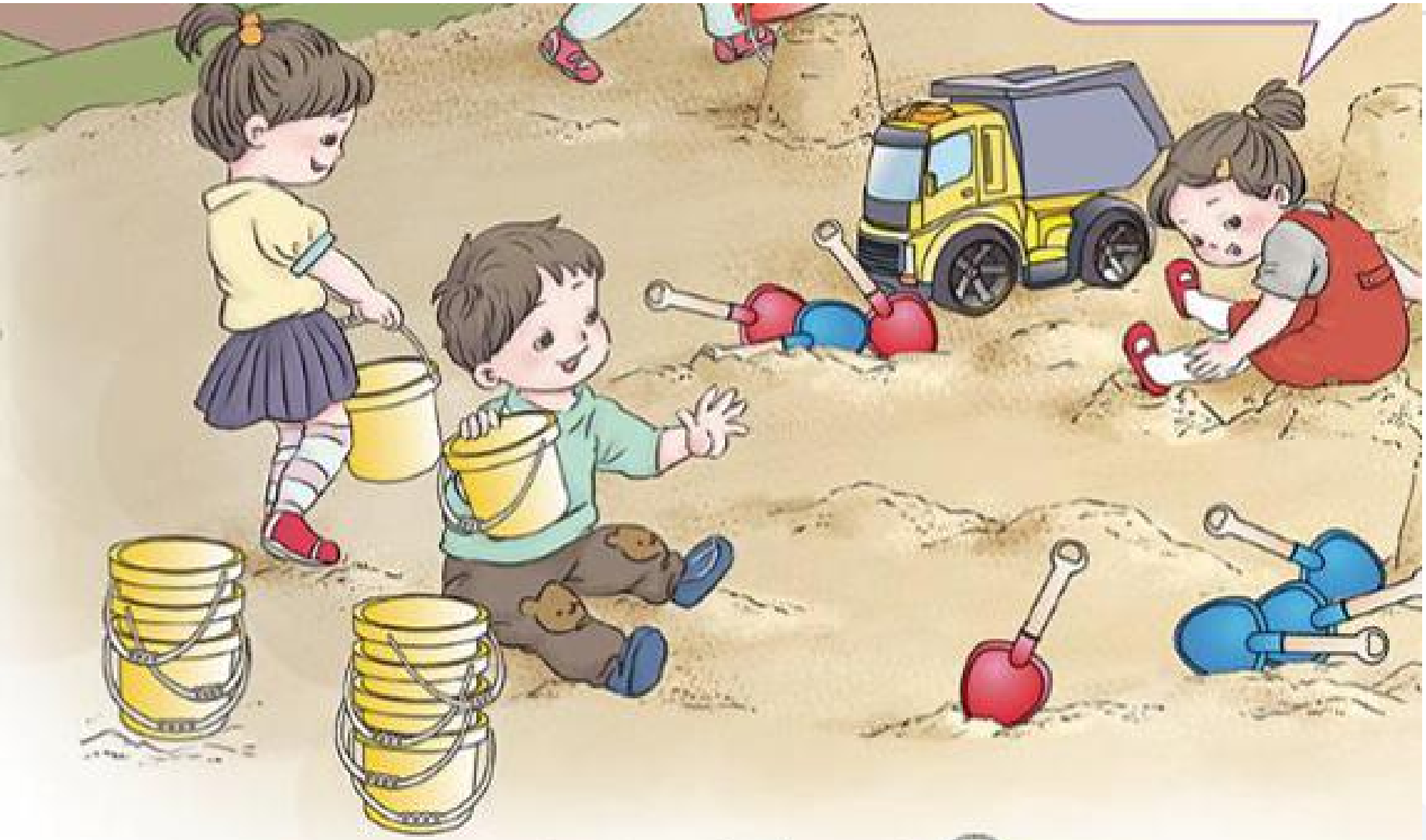

这里一共有9个。

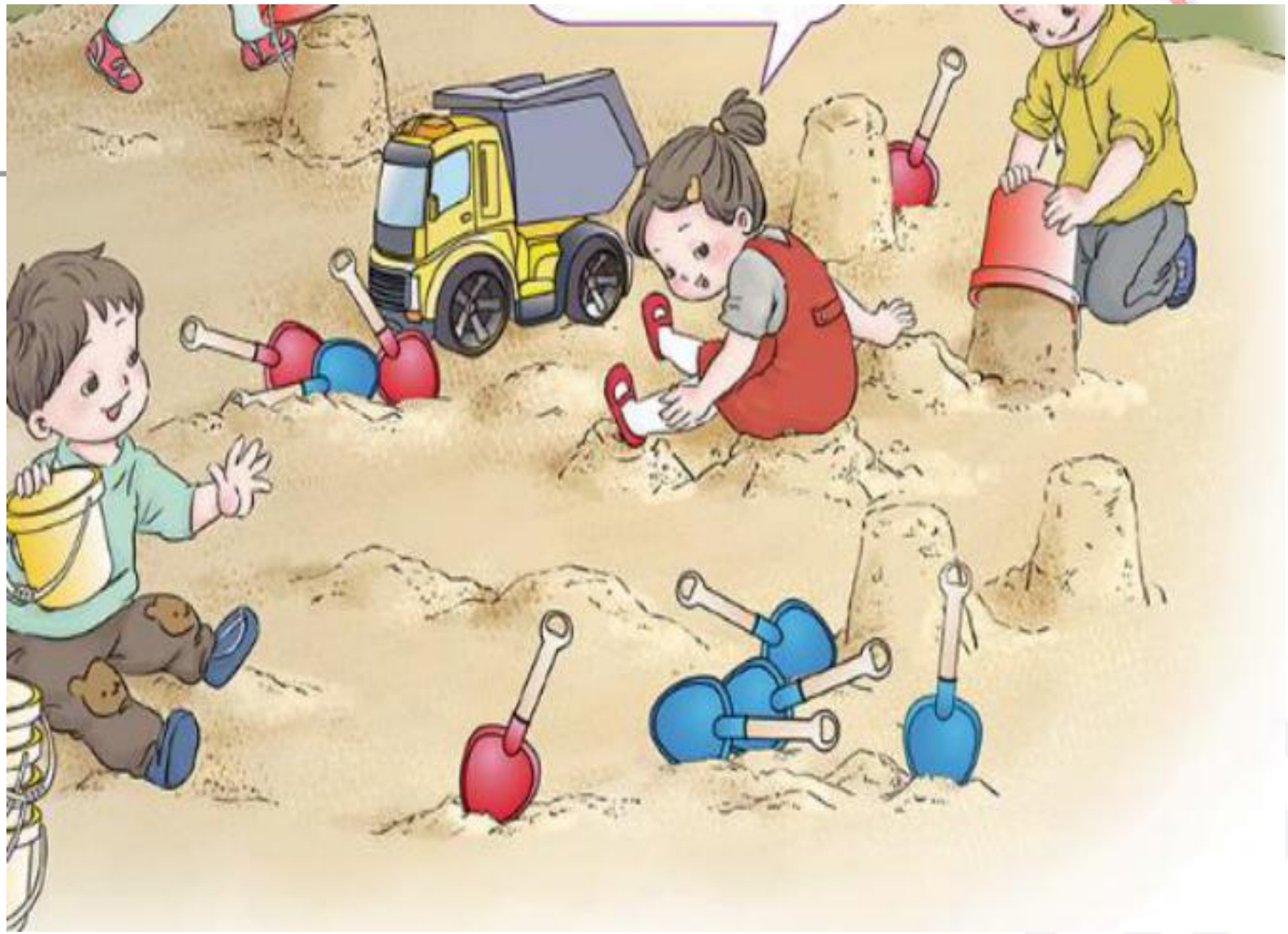

你能从图中提出数学问题并解答吗？

一共有9只。

树根下有6个。

还剩几只？

一共有8只。

6个

一共有几个？

□○□=□（个）

一共有8只。

还剩几只？

□○4=□（只）

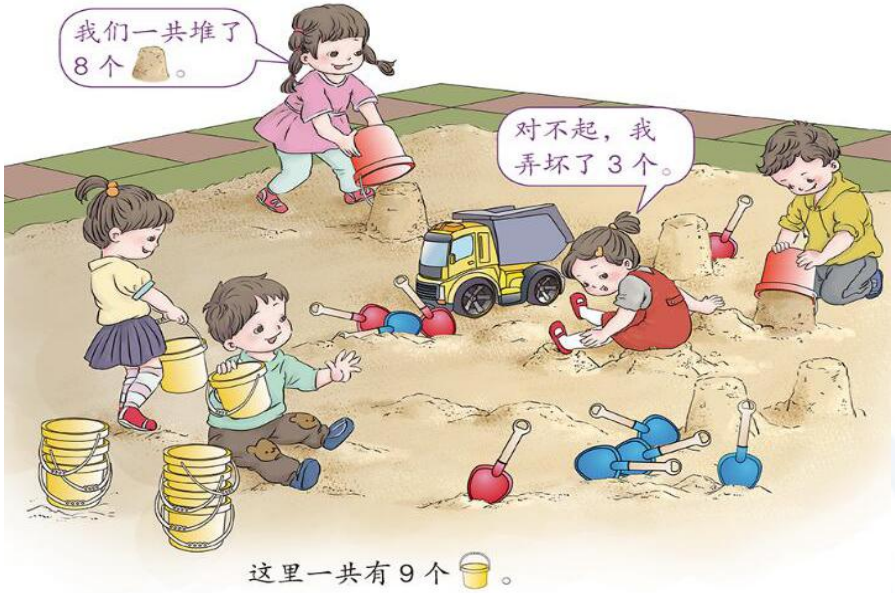

你能从图中提出数学问题并解答吗？